Afficher la galerie
dans Maths monnaie
galerie pièces et billets 1

€

sommes jusqu'à 15

1 : découverte des boites monnaie individuelles
(qu'est ce que c'est ? à quoi ça sert ?
inventaire des pièces et billets)

2 : acheter les objets propsés sur le TBI
recherche individuelle - mise en commun (1 produit à la fois de 2 à 10
afficher les différentes possibilités ... ...
!!! manque le prix page 6 !!!

3 : afficher la page 8 - essayer d'acheter le maximum de produits

Bilan - très positif

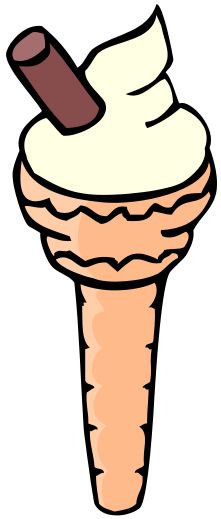

2 €

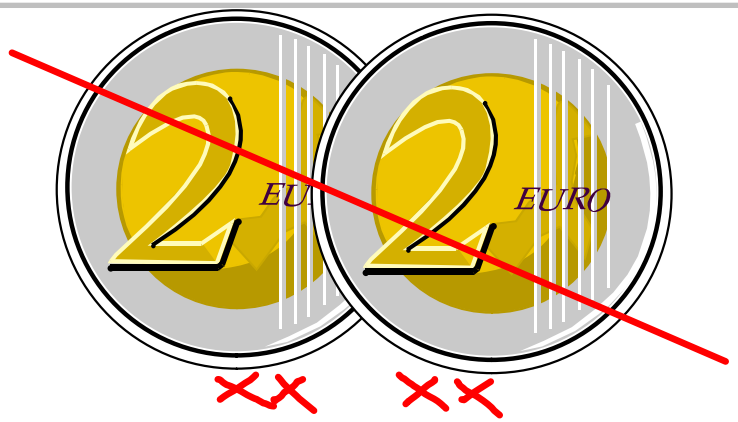

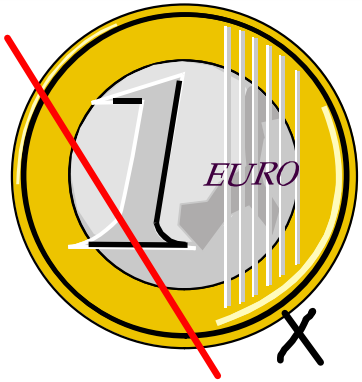

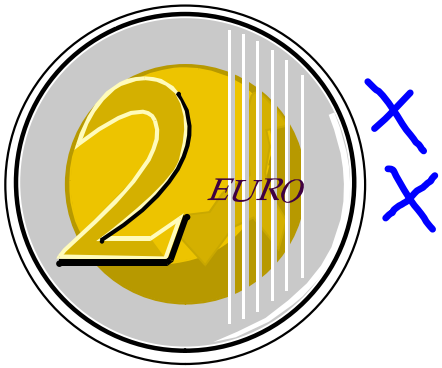

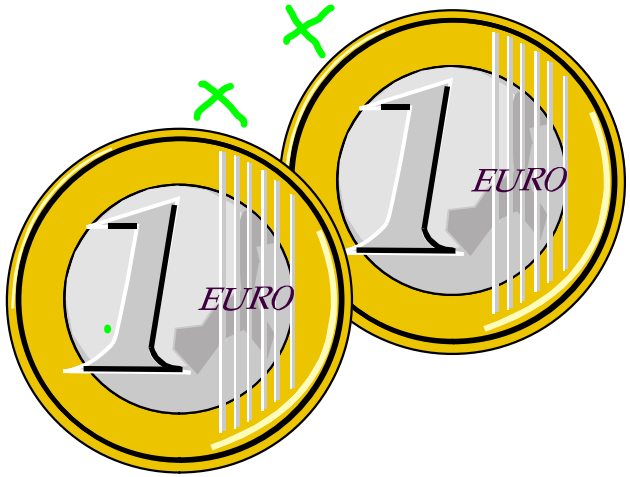

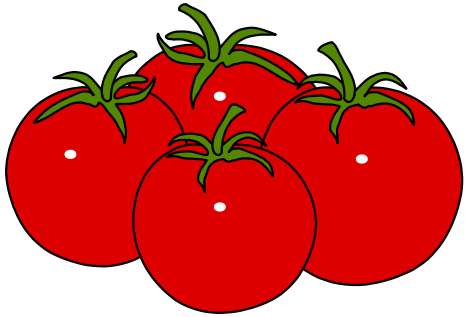

3 €

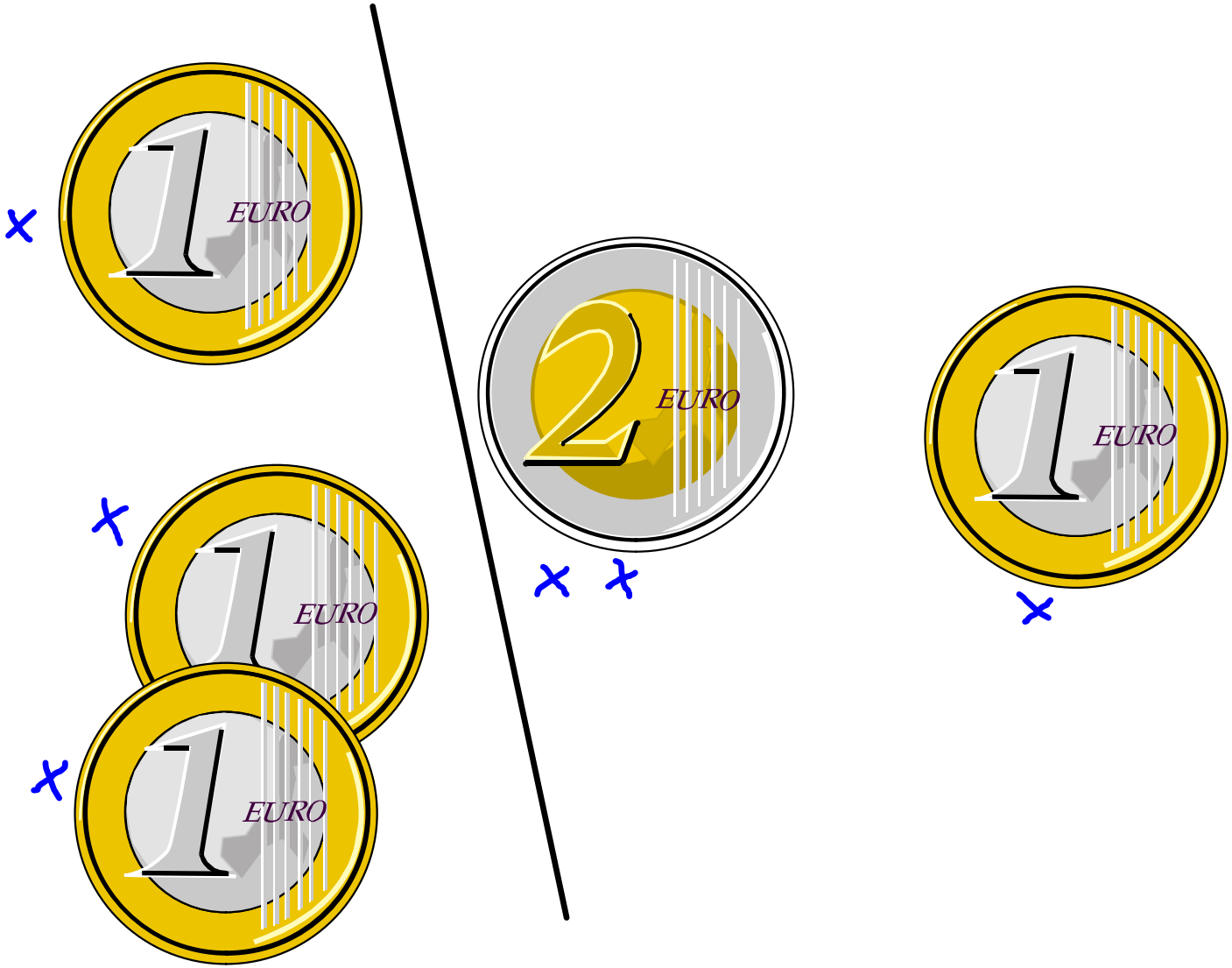
1
EURO
1
EURO
1
EURO
2
EURO
1
EURO

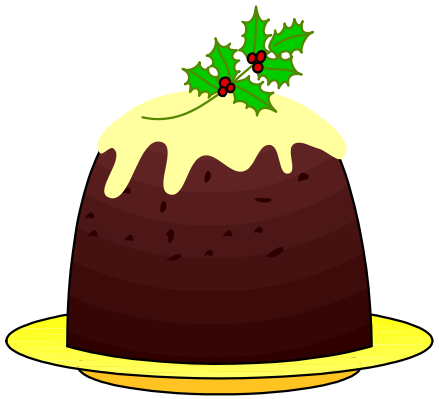

5 €

5€

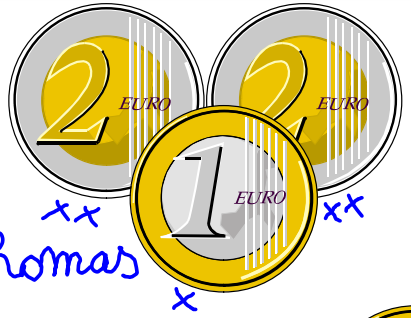

Thomas

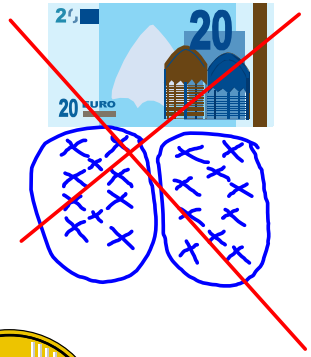

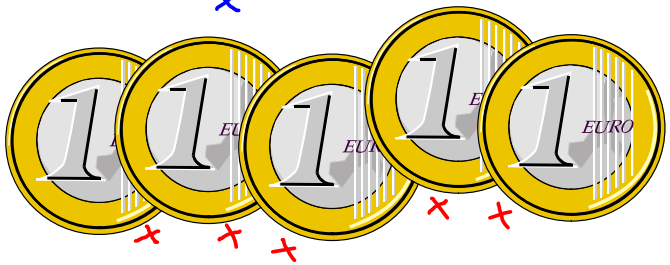

nathan

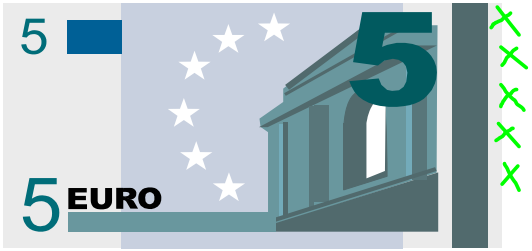

arthur

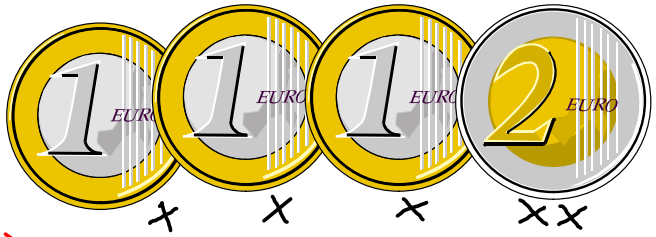

tom

1 billet de 4

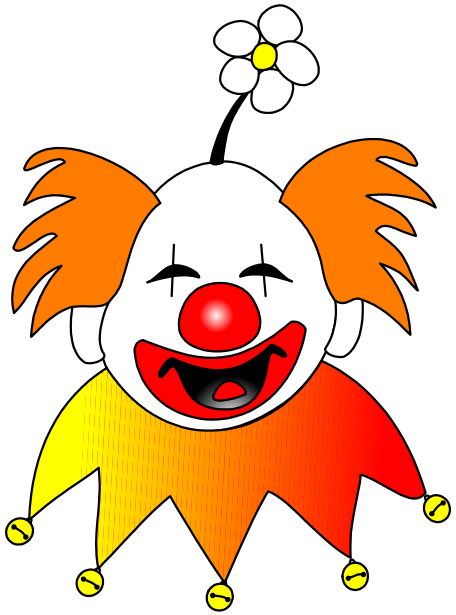

8 €

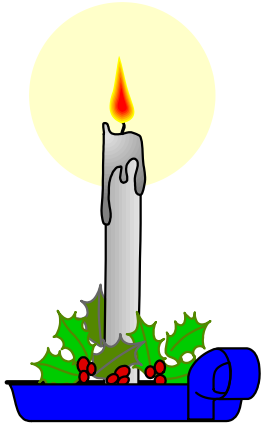

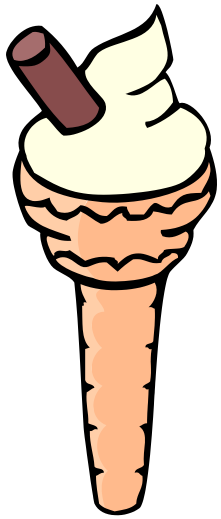

2€

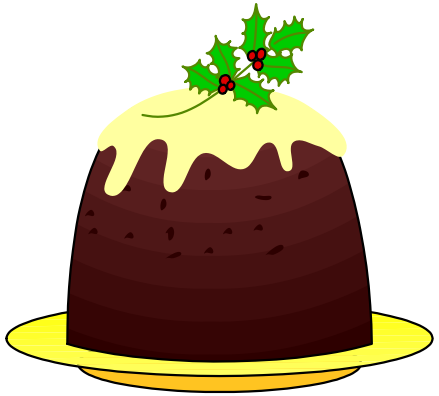

5€

a 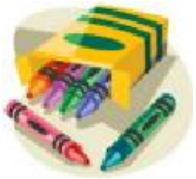 4€	*b* 7€ 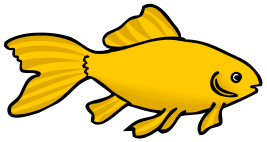
c 9€ 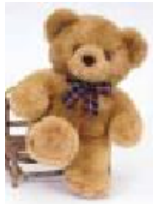	*d* 10€ 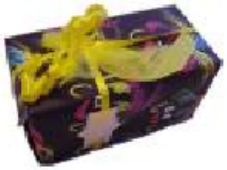
e 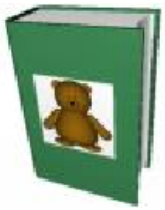 12€	*f* 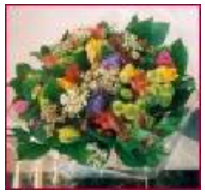 15€
g 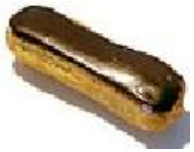 3€	*h* 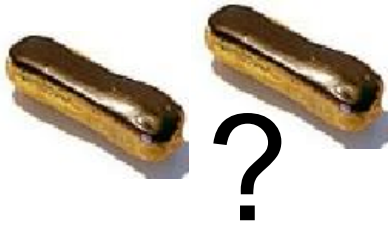 ?
i 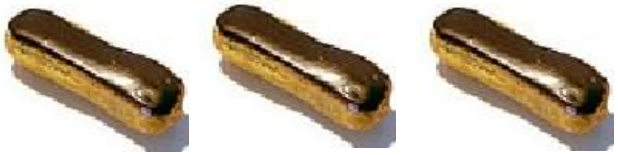 ?	

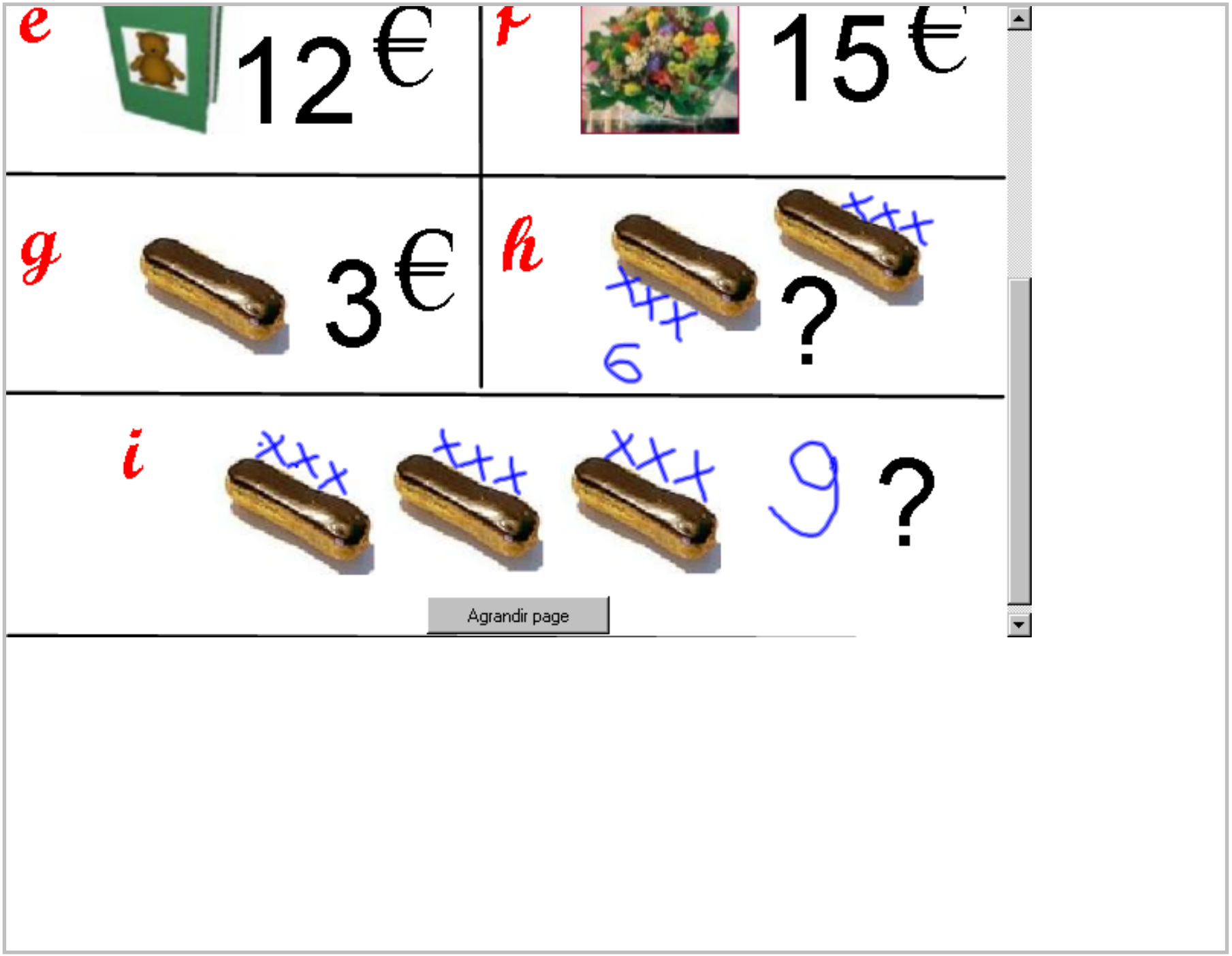
e
12 €
f
15 €
g
3 €
h
6
?
i
9
?
Agrandir page